www.sakshieducation.com

DO NOT OPEN THIS BOOKLET UNTIL TOLD TO DO SO
इस पुस्तिका को आदेश मिलने पर ही खोलें

Time Allowed: 90 Minutes
अनुमत समय : 90 मिनट

PAPER – I

Total No. of Questions : 120
प्रश्नों की कुल संख्या : 120

Roll No. :
अनुक्रमांक : .....

(Paper–I) OMR Answer Sheet No. :
(पेपर–I) ओ.एम.आर. उत्तर पत्रिका संख्या : .....

Name of the Candidate (in capital letters) :
अभ्यर्थी का नाम : .....

Candidate's Signature
अभ्यर्थी के हस्ताक्षर : .....

Invigilator's Signature
कक्ष निरीक्षक के हस्ताक्षर : .....

POST CODE	NAME OF THE POST	SUBJECT
A, B, F, G H and I	JE Civil Engineering / JE Electrical Engineering/ AG–III (General)/ AG–III (Accounts) / AG–III (Technical) / AG–III (Depot)	General Aptitude Consisting of Reasoning, Data Analysis, English Language, Computer Proficiency, General Awareness, General Intelligence, Current Events, Numerical Ability, Data Interpretation.

IMPORTANT:– Read the following instructions carefully. Do not mark answers on the question booklet, otherwise you may be debarred from the selection process.

1. Before commencing to answer, check that the Question Booklet has 120 questions. Each Question Booklet will be in different series (combination of question booklet number and series). You must **write correct Question Booklet Number and Question Booklet Series** on your OMR Answer Sheet. **Further check that there is no misprinting, overprinting and/or any other shortcoming in it.** If there is any shortcoming in the question booklet, intimate the same to your room invigilator and take a **fresh question booklet and a fresh OMR sheet. No complaint in this regard shall be entertained at any later stage.**

   IMPORTANT NOTE: The OMR Answer Sheet will be evaluated **with a combination of question booklet series and question booklet number** hence you must write correct question booklet series and question booklet number. Any mistake in filling any of them will lead to invalidation of your OMR Answer Sheet. Also in case of non filling of question booklet series and question booklet number the OMR Answer Sheet will not be evaluated and its sole responsibility lies on the candidate.
2. Question paper is bilingual (Hindi/English). In case of any variation in Hindi version, English version will be taken as final for evaluation purposes.
3. **Ensure that your admit card and OMR sheet is signed by you and the invigilator. If the same is not signed, your candidature is liable to be rejected.**
4. All Multiple Choice Questions carry 1 mark. No Mark will be awarded or deducted for not attempting a question. Darken ONLY ONE OVAL for each answer. If you darken more than one oval or any stray mark is found on more than one oval, no mark will be awarded for that oval.
5. This is an objective type test in which each objective question is followed by four responses serialled **(1)** to **(4)**. Your task is to choose the correct/best response and mark your response **in the OMR Answer Sheet only as per the instructions given and NOT in the Question Booklet.**
6. **Use Blue/Black Ball Point Pen** for all your work on the OMR Answer Sheet. The ovals on the OMR Answer Sheet are to be completely filled by **Blue/Black Ball Point Pen only. ANSWERS ONCE GIVEN CAN NOT BE CHANGED. Cutting/overwriting the answers are not allowed.**
7. Use of Calculators, Slide rules, Mobiles, calculator watches or any such devices and any other study/reference material is NOT allowed inside the examination hall and prohibited If found carrying, it shall be punishable offence.
8. Rough Work is to be done in the blank space provided in the Question Booklet, **not on the OMR Answer Sheet**. No other paper will be allowed/provided for rough work.
9. Handover OMR Answer Sheet to the invigilator on completion of the test. Do not take OMR Answer Sheet outside the examination room. **Doing so is a punishable offence. The candidate can retain question paper after exam is over.**

हिन्दी में अनुदेश अन्तिम पृष्ठ (Back cover) पर दिया गया है।

www.sakshieducation.com

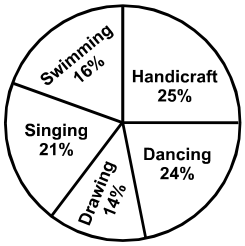

DIRECTIONS: (Question No. 1 to 5) Study the pie chart carefully to answer the following questions.

Percentage of students enrolled in different activities in a school. Total number of students = 3000.

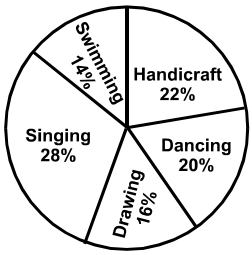

Percentage break up of girls enrolled in these activities out of total students.

Total number of Girls = 1750

1. **What is the approximate (best) percentage of boys in the School?**
   (1) 42% (2) 28%
   (3) 34% (4) 50%

2. **How many boys are enrolled in singing and handicraft together?**
   (1) 485 (2) 505
   (3) 420 (4) None of these

3. **What is the total number of girls enrolled in swimming and drawing together?**
   (1) 505 (2) 515
   (3) 525 (4) None of these

4. **The number of girls enrolled in dancing form what percentage of the total number of students in the school? (round off to two digit)**
   (1) 11.67% (2) 14.12%
   (3) 9.32% (4) None of these

5. **What is the ratio of the number of girls enrolled in swimming to the number of boys enrolled in swimming?**
   (1) 59:49 (2) 49:47
   (3) 23:29 (4) None of these

6. **To move to the bottom of a document, you press:**
   (1) Ctrl + End key (2) Ctrl + Home key
   (3) Home key (4) End key

7. **Name the fourth layer of OSI Model:**
   (1) Application layer (2) Data link layer
   (3) Transport layer (4) Session layer

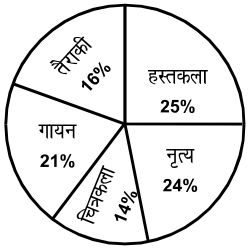

निर्देश (प्रश्न संख्या 1 से 5) निम्नलिखित प्रश्नों का उत्तर देने के लिये पाई चार्ट का अध्ययन करें।

स्कूल के विभिन्न क्रियाकलापों में भाग लेने वाले पंजीकृत विद्यार्थियों का प्रतिशत

विद्यार्थियों की कुल संख्या = 3000.

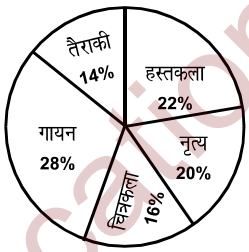

कुल विद्यार्थियों में से इन गतिविधियों में भाग लेने वाली पंजीकृत लड़कियों का प्रतिशत ब्रेकअप

लड़कियों की कुल संख्या = 1750.

1. **स्कूल में लड़कों का लगभग (सर्वश्रेष्ठ) प्रतिशत क्या है?**
   (1) 42% (2) 28%
   (3) 34% (4) 50%

2. **गायन एवं हस्तकला में एक साथ पंजीकृत लड़कों की संख्या क्या है?**
   (1) 485 (2) 505
   (3) 420 (4) इनमें से कोई नहीं

3. **तैराकी एवं चित्रकला में एक साथ पंजीकृत होने वाली लड़कियों की कुल संख्या क्या है?**
   (1) 505 (2) 515
   (3) 525 (4) इनमें से कोई नहीं

4. **स्कूल के कुल विद्यार्थियों की संख्या का कितना प्रतिशत नृत्य में पंजीकृत लड़कियों की संख्या है? (दशमलव के दो अंकों तक)**
   (1) 11.67% (2) 14.12%
   (3) 9.32% (4) इनमें से कोई नहीं

5. **तैराकी में लड़कियों की पंजीकृत संख्या से तैराकी में लड़कों की पंजीकृत संख्या का अनुपात क्या है?**
   (1) 59:49 (2) 49:47
   (3) 23:29 (4) इनमें से कोई नहीं

6. **एक दस्तावेज के तल में जाने के लिये, आप प्रेस करेंगे:**
   (1) Ctrl + End key (2) Ctrl + Home key
   (3) Home key (4) End key

7. **OSI मॉडल के चौथे परत का नाम क्या है:**
   (1) अनुप्रयोग परत (2) डाटा लिंक परत
   (3) ट्रान्सपोर्ट परत (4) सेसन परत

www.sakshieducation.com

DIRECTIONS: In the following question below consists of a question and two statements numbered I and II given below it. You have to decide whether the data provided in the statements are sufficient to answer the question. Read both the statements and give answer as.

A. If the data in the statement I alone are sufficient to answer the question, while the data in statement II alone are not sufficient to answer the question.
B. If the data in statement II alone are sufficient to answer the question, while the data in statement I alone are not sufficient to answer the question.
C. If the data either in statement I alone or in statement II alone are sufficient to answer question.
D. If the data in both statement I and II even together are not sufficient to answer the question.
E. If the data in both statements together are necessary to answer the question.

8. What is the average weight of 30 students in a class

I. If the weight of teacher's included the average weight is 20 kg.
II. If the weight of teacher is not included, the total weight is 720 kgs.

(1) A (2) B
(3) C (4) E

9. In a group of 15, 7 studied German, 8 have studied French and 3 have not studied either. How many of these have studied both German & French?

(1) 0 (2) 3
(3) 4 (4) 5

10. The fundamental duties of the Indian citizens were laid down by which of the following amendments to the constitution of India?

(1) 40th amendment (2) 41st amendment
(3) 42nd amendment (4) 43 rd amendment

11. The memory of a computer is commonly expressed in terms of Kilobytes or Megabytes. A byte is made up of:

(1) Eight decimal digits (2) Eight binary digits
(3) Two binary digits (4) Two decimal digits

12. Dongri is the language spoken in:

(1) Assam (2) Bihar
(3) Jammu & Kashmir (4) Andaman & Nicobar

13. In a work sheet in MS Excel, what is the shortcut key to hide entire row?

(1) Ctrl + 2 (2) Ctrl + 9
(3) Ctrl + N (4) Ctrl + R

14. The maintenance charges for 35 residents for 24 days is ₹ 6,300. In how many days will the maintenance charges be ₹ 3,375 for 25 residents?

(1) 17 (2) 21
(3) 18 (4) None of these

निर्देशः दिये गए प्रश्न के नीचे एक प्रश्न एवं दो कथन I एवं II दिया गया है। आपको यह निर्णय लेना है कि कथन में दिये आँकड़े प्रश्न के उत्तर के लिए पर्याप्त हैं।

दोनों कथनों को पढ़े एवं इस प्रकार उत्तर दें।

A. यदि कथन I में दिया गया आँकड़ा अकेले प्रश्न का उत्तर देने के लिये पर्याप्त है जबकि कथन II में दिया आँकड़ा अकेले उत्तर देने के लिये पर्याप्त नहीं है।
B. यदि कथन II में दिया गया आँकड़ा अकेले प्रश्न का उत्तर देने के लिये पर्याप्त है लेकिन कथन I में दिया आँकड़ा अकेले उत्तर देने के लिये पर्याप्त नहीं है।
C. यदि या तो कथन I में अकेले या कथन II में अकेले दिया गया आँकड़ा प्रश्न का उत्तर देने के लिये पर्याप्त है।
D. यदि कथन I तथा II दोनों में मिलाकर दिये गए आकड़े प्रश्न का उत्तर देने के लिये पर्याप्त नहीं है।
E. यदि दोनों कथनों दिये गए आँकड़े प्रश्न का उत्तर देने के लिये आवश्यक हैं।

8. कक्षा में 30 विद्यार्थियों का औसत भार क्या है?

I. यदि शिक्षक का भार सम्मिलित किया जाता है तो औसत भार 20 किग्रा. होगा।
II. यदि शिक्षक का भार सम्मिलित नहीं किया जाता है तो कुल भार 720 किग्रा. है।

(1) A (2) B
(3) C (4) E

9. 15 लोगों के एक समुदाय में, 7 जर्मन का अध्ययन करते हैं, 8 फ्रेन्च का अध्ययन करते हैं एवं 3 इनमें से कोई भी अध्ययन नहीं किया है। इनमें से कितनों ने जर्मन और फ्रेन्च दोनों का अध्ययन किया?

(1) 0 (2) 3
(3) 4 (4) 5

10. भारतीय संविधान के किस संशोधन के द्वारा भारतीय नागरिको के लिये मौलिक कर्तव्यों को रखा गयाः

(1) 40वाँ संशोधन (2) 41वाँ संशोधन
(3) 42वाँ संशोधन (4) 43वाँ संशोधन

11. कंप्यूटर की मेमोरी आमतौर पर किलोबाइटों अथवा मेगाबाइटों के रूप में व्यक्त की जाती है। एक बाइट निम्न से बनी होती हैः

(1) आठ दशमलव अंक (2) आठ द्विआधारी अंक
(3) दो द्विआधारी अंक (4) दो दशमिक अंक

12. डोंगरी भाषा निम्न राज्य में बोली जाती हैः

(1) असम (2) बिहार
(3) जम्मू तथा कश्मीर (4) अंडमान और निकोबार

13. एम.एस. एक्सेल (MS Excel) की वर्कशीट में सम्पूर्ण कतार को छुपाने के लिये शॉर्ट की क्या है

(1) Ctrl + 2 (2) Ctrl + 9
(3) Ctrl + N (4) Ctrl + R

14. 35 निवासियों का 24 दिनों के लिये रख-रखाव लागत ₹ 6,300 है। 25 निवासियों के लिये ₹ 3,375 की रख-रखाव लागत कितने दिनों के लिये होगी?

(1) 17 (2) 21
(3) 18 (4) इनमें से कोई नहीं

www.sakshieducation.com

15.

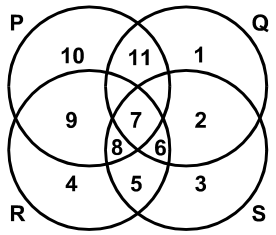

In the below figure, circle P represents hardworking people, circle Q represents intelligent people, circle R represents truthful people, and circle S represents honest people. Which region represents the people who are intelligent, honest and truthful but not hardworking:

(1) 6 (2) 7
(3) 8 (4) 11

16. 'IC chips' for computers are usually made of:

(1) Chromium (2) Silicon
(3) Lead (4) Copper

17. By selling 33 metres of cloth, a shopkeeper gains the price of 11 metres of cloth. His gain percent is:

(1) 45% (2) 40%
(3) 50% (4) None of these

18. The average age of a group of workers changes from 32 to 35 years if an old worker is replaced by a new worker. How many workers are there in the group if the new worker is 12 years younger than the older one?

(1) 5 (2) 4
(3) 6 (4) 7

19. The present ages of Amit and Sumit are in the ratio of 1:2. Four years later, their ages will be in the ratio of 7:13. What is their present ages?

(1) 16 years and 32 years (2) 24 years and 48 years
(3) 18 years and 36 years (4) None of these

20. ASSERTION (A):- The President of India can issue a proclamation of emergency under Article 352(1) of Constitution on the advice of the Prime Minister.

REASON (R):- Where a proclamation of emergency is in operation, the President may suspend the operation of all fundamental rights except Article 20 & 21 of Constitution.

(1) Both A and R are true and R is correct explanation of A
(2) Both A and R are true but R is not correct explanation of A
(3) A is true but R is false
(4) A is false but R is true

DIRECTIONS: In the following question, a series is given with one term missing. Choose the correct alternative from the given ones that will complete the series.

21. AGMSY, CIOUA, EKQWC, _____, IOUAG, KQWCI.

(1) GNTYE (2) GLRYE
(3) GMSYE (4) GMTXE

15.

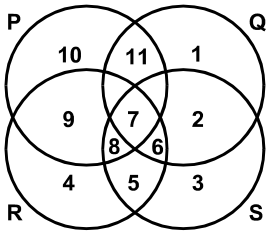

निम्नलिखित चित्र में वृत्त P परिश्रमी व्यक्तियों को दर्शाता है, वृत्त Q बुद्धिमान व्यक्तियों को दर्शाता है, वृत्त R सच्चे व्यक्तियों को दर्शाता है एवं वृत्त S ईमानदार व्यक्तियों को दर्शाता है। कौन-सा क्षेत्र उन व्यक्तियों का दर्शाता है जो बुद्धिमान, ईमानदार एवं सच्चे हैं परन्तु परिश्रमी नहीं हैं:

(1) 6 (2) 7
(3) 8 (4) 11

16. कम्प्यूटर का 'आई.सी. चिप' (IC chips) सामान्यतः किसका बना होता है:

(1) क्रोमियम (2) सिलिकॉन
(3) सीसा (4) ताम्र

17. 33 मीटर कपड़े को बेचकर एक विक्रेता 11 मीटर कपड़े की कीमत लाभ के रूप में पाता है। उसका लाभ प्रतिशत है:

(1) 45% (2) 40%
(3) 50% (4) इनमें से कोई नहीं

18. यदि एक पुराने कर्मचारी को एक नये कर्मचारी से बदल दिया जाये तो कर्मचारियों के समुदाय की औसत आयु 32 से 35 वर्ष हो जाती है। समुदाय में कितने कर्मचारी हैं यदि नया कर्मचारी पुराने कर्मचारी से 12 वर्ष छोटा है?

(1) 5 (2) 4
(3) 6 (4) 7

19. अमित एवं सुमित की वर्तमान आयु का अनुपात 1:2 है। चार वर्ष पश्चात् उनकी आयु का अनुपात 7:13 होगा। उनकी वर्तमान आयु क्या है?

(1) 16 वर्ष एवं 32 वर्ष (2) 24 वर्ष एवं 48 वर्ष
(3) 18 वर्ष एवं 36 वर्ष (4) इनमें से कोई नहीं

20. दृढ़ोक्ति (A): भारत के राष्ट्रपति, प्रधानमंत्री की सलाह पर संविधान के अनुच्छेद 352(1) के अधीन आपातकाल उद्घोषित कर सकते हैं।

तर्क (R): जब आपातकाल की उद्घोषणा पहले से सक्रिय हो, राष्ट्रपति संविधान के अनुच्छेद 20 और 21 को छोड़कर सभी मूल अधिकारों का प्रचालन निलंबित कर सकते हैं।

(1) A तथा R – दोनों सही है और R, A का सही स्पष्टीकरण है
(2) A तथा R दोनों सही है लेकिन R, A का सही स्पष्टीकरण नहीं है
(3) A सही है लेकिन R मिथ्या है
(4) A मिथ्या है लेकिन R सही है

निर्देशः निम्नलिखित प्रश्न में एक श्रेणी में एक पद विलुप्त है। दिये गए विकल्पों में से सही विकल्प चुनें जो श्रेणी को पूरा करता है।

21. AGMSY, CIOUA, EKQWC, _____, IOUAG, KQWCI.

(1) GNTYE (2) GLRYE
(3) GMSYE (4) GMTXE

22. Consider the following information regarding the performance of a class of 1000 students in four different tests.

Tests	I	II	III	IV
Average Marks	60	60	70	80
Range of Marks	30 to 90	45 to 75	20 to 100	0 to 100

If a student scores 74 Marks in each of the four tests, in which of the following tests is his performance the best comparatively?

(1) Test – I (2) Test – II
(3) Test – III (4) Test – IV

22. 1000 विद्यार्थियों वाले कक्षा के चार विभिन्न परीक्षाओं के प्रदर्शन से सम्बन्धित नीचे दी गई सूचनाओं का अवलोकन करें।

परीक्षा	I	II	III	IV
औसत अंक	60	60	70	80
अंको का परास	30 to 90	45 to 75	20 to 100	0 to 100

यदि एक विद्यार्थी प्रत्येक चारों परीक्षाओं में 74 अंक प्राप्त करता है, तो निम्नलिखित किस परीक्षा में उसका तुलनात्मक प्रदर्शन सर्वश्रेष्ठ रहा है?

(1) परीक्षा - I (2) परीक्षा - II
(3) परीक्षा - III (4) परीक्षा - IV

23.

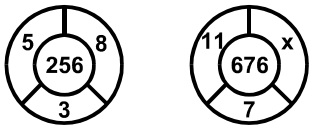

In this question, which number should be in place of 'x'? The numbers in the figures follow some rule:

(1) 4 (2) 6
(3) 7 (4) 8

23.

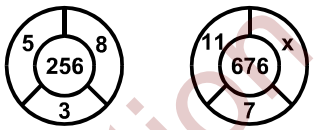

इस प्रश्न में 'x' के स्थान पर कौन-सी संख्या आनी चाहिए। चित्र में दी गई संख्या कुछ नियम का अनुसरण करती है:

(1) 4 (2) 6
(3) 7 (4) 8

24. What is the control unit's function in the CPU:

(1) To transfer data to primary storage
(2) To Store program instructions
(3) To perform logic operations
(4) To decode program instructions

24. सी.पी.यू. (CPU) में कन्ट्रोल यूनिट का क्या कार्य है:

(1) आंकड़ो को प्राथमिक भन्डारण में स्थानान्तरित करना
(2) प्रोग्राम निर्देशों का भन्डारण
(3) तार्किक कार्यवाहियाँ करना
(4) प्रोग्राम निर्देशों को डीकोड करना

25. Creation of MUDRA bank was proposed in the recent budget proposal of the Government of India. MUDRA stands for:

(1) Monetary Union Development Repay agency
(2) Medium Units Development & Reconstruction Agency
(3) Micro Units Development Refinance Agency
(4) Multipurpose Undertakings Development Refinance Agency

25. भारत सरकार द्वारा हाल ही में जारी किये गये बजट में MUDRA बैंक के सृजन का प्रस्ताव रक्खा गया। MUDRA का तात्पर्य है:

(1) Monetary Union Development Repay agency
(2) Medium Units Development & Reconstruction Agency
(3) Micro Units Development Refinance Agency
(4) Multipurpose Undertakings Development Refinance Agency

DIRECTIONS: Select the suitable alternative to satisfy the relationship in the following question.
निर्देशः निम्नलिखित प्रश्न में उनके सम्बन्धों को सन्तुष्ट करने वाले सही विकल्प को चुनिए।

26. Question figure (प्रश्न आकृति)

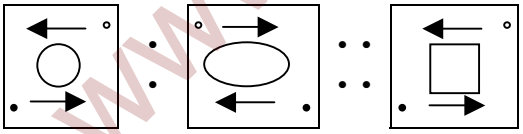

Answer figure (उत्तर आकृति)

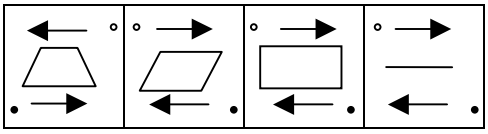

(1) (2) (3) (4)

DIRECTIONS: Complete the following series.
निर्देशः निम्नलिखित श्रेणी को पूर्ण करें।

27. Question figure (प्रश्न आकृति)

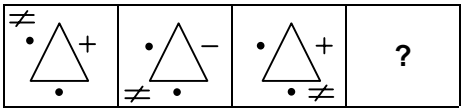

Answer figure (उत्तर आकृति)

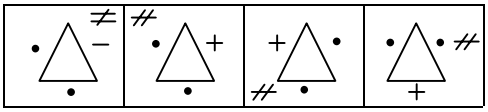

(1) (2) (3) (4)

DIRECTIONS: A survey on a sample of 25 new cars being sold at a local auto dealer was conducted to see three popular options–air conditioning, radio and power windows–which were already installed. The survey found that 15 had air conditioning, 2 had air conditioning and power windows but no radios, 12 had radio, 6 had air conditioning and radio but no power windows, 11 had power windows, 4 had radio and power windows, 3 had all three options.

28. What is the number of cars that had none of the options?

(1) 3 (2) 2
(3) 4 (4) None of these

29.

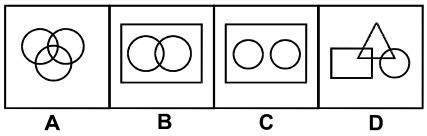

Which of the following represents the statement that some of the psychologists are philosophers. Some philosophers are writers. But no psychologist is a writer.

(1) B (2) A (3) D (4) C

30. Arrange the following rational members in ascending order:

$\frac{-7}{10}, \frac{5}{-8}, \frac{2}{-3}$

(1) $\frac{2}{-3} < \frac{5}{-8} < \frac{-7}{10}$ (2) $\frac{5}{-8} < \frac{2}{-3} < \frac{-7}{10}$
(3) $\frac{-7}{10} < \frac{2}{-3} < \frac{5}{-8}$ (4) $\frac{-7}{10} < \frac{5}{-8} < \frac{2}{-3}$

31. My office is to the east of the bus stand and while my residence is to the south of the bus stand. The market is to the north of my office. If the distance of the market from my office is the same as the distance from my residence to the bus stand, then in which direction is the market with respect to the bus stand?

(1) North (2) South-West
(3) North-East (4) South

32. If 'SPARK' is coded as TQBSL, what will be the code for 'FLAME'?

(1) GNAMF (2) GMBNO
(3) GMBNF (4) GMCMF

33. Find the odd one out from the given alternatives.

(1) Microbe (2) Microfilm
(3) Microphone (4) Microscope

34. The average temperature of a town in the first four days of a month was 58°C. The average temperature for second, third, fourth and fifth days was 60°C. If temperature on the first and fifth days was in the ratio 7:8, then what was the temperature on the fifth day?

(1) 64°C (2) 62°C
(3) 56°C (4) None of these

निर्देशः स्थानीय ऑटो विक्रेता के द्वारा 25 नयी कारों के प्रतिदर्श पर एक सर्वे लोकप्रिय विकल्पों को देखने के लिये करवाया गया- एयरकंडिशनिंग, रेडियो एवं पॉवर विन्डोज-जो कि पहले से ही स्थापित थे। सर्वे से पता चला कि 15 में एयरकंडिशनिंग था, 2 में एयरकंडिशनिंग एवं पॉवर विन्डोज थे लेकिन कोई रेडियो नहीं था, 12 में रेडियो थे, 6 में एयरकंडिशनिंग एवं रेडियो था लेकिन पॉवर विन्डो नहीं था, 11 में पॉवर विन्डोज थे, 4 में रेडियो एवं पॉवर विन्डोज थे, 3 में सभी तीनों विकल्प थे।

28. कारो की कितनी संख्या थी जिसमें कोई भी विकल्प नहीं था?

(1) 3 (2) 2
(3) 4 (4) इनमें से कोई नहीं

29.

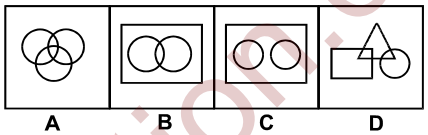

निम्नलिखित में से कौन-सा इस कथन को प्रदर्शित करता है कि कुछ मनोवैज्ञानिक दार्शनिक हैं। कुछ दार्शनिक लेखक हैं। लेकिन कोई भी मनोवैज्ञानिक लेखक नहीं हैः

(1) B (2) A
(3) D (4) C

30. निम्नलिखित चर संख्याओं को आरोही क्रम में व्यवस्थित करेंः

$\frac{-7}{10}, \frac{5}{-8}, \frac{2}{-3}$

(1) $\frac{2}{-3} < \frac{5}{-8} < \frac{-7}{10}$ (2) $\frac{5}{-8} < \frac{2}{-3} < \frac{-7}{10}$
(3) $\frac{-7}{10} < \frac{2}{-3} < \frac{5}{-8}$ (4) $\frac{-7}{10} < \frac{5}{-8} < \frac{2}{-3}$

31. मेरा कार्यालय बस स्टैंड के पूरब की तरफ है जब कि मेरा घर बस स्टैंड से दक्षिण की तरफ है। बाज़ार मेरे कार्यालय के उत्तर की ओर है। यदि मेरे कार्यालय से बाज़ार की दूरी उतनी ही है जितनी बस स्टैंड से मेरे घर की दूरी तो बस स्टैंड के संदर्भ में बाजार की दूरी किस दिशा में हैः

(1) उत्तर (2) दक्षिण-पश्चिम
(3) उत्तर-पूरब (4) दक्षिण

32. यदि 'SPARK' को 'TQBSL' कोड किया जाता है, तो 'FLAME' को क्या कोड करेंगे?

(1) GNAMF (2) GMBNO
(3) GMBNF (4) GMCMF

33. दिये गए विकल्पों में विषम को पहचानें।

(1) Microbe (2) Microfilm
(3) Microphone (4) Microscope

34. एक कस्बे का औसत तापक्रम महीने के पहले चार दिनों में 58°C था। औसत तापक्रम दूसरे, तीसरे, चौथे एवं पांचवे दिन के लिये 60°C था। यदि प्रथम एवं पांचवे दिन के तापक्रम का अनुपात 7:8 था, तो पांचवे दिन तापक्रम क्या था?

(1) 64°C (2) 62°C
(3) 56°C (4) इनमें से कोई नहीं

www.sakshieducation.com

35. Total salary of three persons A, B and C are ₹ 1,44,000. They spend 80%, 85% and 75% respectively. If their savings are in the ratio 8:9:20, find C's salary:

(1) ₹ 48,000 (2) ₹ 64,000
(3) ₹ 40,000 (4) ₹ 32,000

36. An ISP:

(1) Provides access to the internet
(2) Is a CPU register
(3) Is a CPU functional unit
(4) Make of processor

37. FTP is:

(1) Used to send email
(2) Used to browse the Web
(3) Is part of Netscape
(4) Is a protocol for the transfer of files between computers

38.

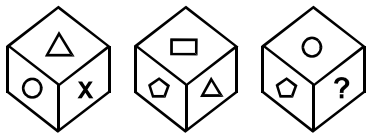

Three views of the same cube are shown below.

The figure on the face opposite the triangle is:

(1) Pentagon (2) Circle
(3) Question mark (4) Rectangle

39.

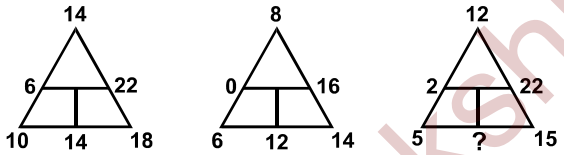

Find the missing number in place of question mark?

(1) 10 (2) 8
(3) 12 (4) 14

40. One of the pioneering robots, that went missing into space almost a decade ago, has been recently found on the surface of red planet. Name it:

(1) Beagle 2
(2) Mars–2 Prop–M. Rover
(3) Mars Rover
(4) Spirit (MER–A)

41. New Horizons became the first space probe to reach closest to Pluto recently. This is a mission by:

(1) ISRO (2) ESA
(3) NASA (4) FKA & RKA

42. A GUI is:

(1) Hardware
(2) Language interpreter
(3) Software interface
(4) An operating system

35. तीन व्यक्ति A, B एवं C का कुल वेतन ₹ 1,44,000 है। वे क्रमशः 80%, 85% एवं 75% व्यय करते हैं। यदि उनके बचत का अनुपात 8:9:20 है, तो C का वेतन ज्ञात करें:

(1) ₹ 48,000 (2) ₹ 64,000
(3) ₹ 40,000 (4) ₹ 32,000

36. एक ISP:

(1) इन्टरनेट पर अभिगम प्रदान कराता है
(2) एक CPU पंजी है
(3) एक CPU कार्यात्मक इकाई है
(4) प्रोसेसर का मेक है

37. FTP:

(1) ई-मेल भेजने के लिए प्रयुक्त होता है
(2) वेब पेज देखने के लिए प्रयुक्त होता है
(3) नेटस्केप का एक हिस्सा है
(4) कम्प्यूटर के मध्य फाईलों के हस्तांरण के लिए एक प्रोटोकॉल है

38.

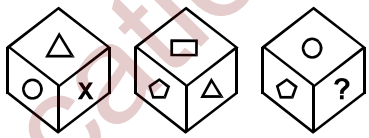

एक ही घन के तीन दृश्य नीचे दर्शाए गए हैं।

त्रिभुज के विपरीत तरफ वाला चित्र क्या है:

(1) पंचभुज (2) वृत्त
(3) प्रश्नवाचक चिन्ह् (4) आयताकार

39.

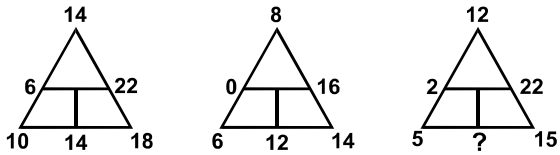

प्रश्नवाचक चिन्ह् के स्थान पर विलुप्त संख्या बताएं?

(1) 10 (2) 8
(3) 12 (4) 14

40. प्रथम पथप्रदर्शक रोबोट जो कि एक दशक पूर्व अन्तरिक्ष में खो गया था, अभी हाल ही में लाल ग्रह के सतह पर पाया गया। इसका नाम बताएं:

(1) Beagle 2
(2) Mars–2 Prop–M. Rover
(3) Mars Rover
(4) Spirit (MER–A)

41. New Horizons प्लूटो के निकट पहुँचने वाला पहला अंतरिक्ष प्रोब यान बना। यह मिशन किसका है:

(1) ISRO (2) ESA
(3) NASA (4) FKA एवं RKA

42. GUI है:

(1) एक हार्डवेयर
(2) भाषा दुभाषिया
(3) सॉफ्टवेयर इन्टरफेस
(4) एक प्रचालन तंत्र

DIRECTIONS: A cube of side four inch is painted red, blue and black on the pairs of opposite faces. It is then cut into smaller cubes of side one inch each.

निर्देशः एक 4 इंच वाले घन के प्रत्येक सिरे लाल, नीले, व काले रंग के जोड़े में उनके विपरीत सिरों को रंगा गया है। इसके बाद इसे प्रत्येक एक इंच वाले छोटे घनों में काटा गया है।

43. How many cubes have one face red and one blue (the other faces may be painted or unpainted):

(1) 16 (2) 8
(3) 4 (4) 0

43. कितने घनों का एक सिरा लाल एवं एक नीला है। (दूसरे सिरे रंगे हुए या बिना रंगे हुए हो सकते हैं):

(1) 16 (2) 8
(3) 4 (4) 0

44. Pick the odd one out.

(1) Z3W (2) Z5W
(3) Z7W (4) Z9W

44. असंगत को चुनें।

(1) Z3W (2) Z5W
(3) Z7W (4) Z9W

45. The appropriate writ issued by the Court to quash the appointment of a person to a public office is that of:

(1) Certiorari
(2) Prohibition
(3) Quo Warranto
(4) Mandamus

45. किसी लोक-पद पर किसी व्यक्ति की नियुक्ति निरस्त करने के लिए न्यायालय द्वारा जारी की जाने वाली समुचित याचिका निम्न की होती हैः

(1) उत्प्रेषण लेख
(2) निषेधाज्ञा
(3) अधिकार पृच्छा
(4) परमादेश

46. Gross National Product (GNP) of a country is sum of the market value of all goods and services produced in a year:

(1) Plus export Earnings
(2) Plus Market value of imports
(3) Minus foreign aid
(4) Plus net income from abroad

46. एक देश का सकल राष्ट्रीय उत्पाद वर्ष में उत्पादित सभी वस्तुओं एवं सेवाओं का बाज़ार मूल्य एवं .... का योग हैः

(1) निर्यात आय
(2) आयात की बाज़ारी मूल्य
(3) विदेशी अनुदान घटाकर
(4) विदेशों से निबल आय

47. The sum of two number is 2490. If 6.5% of one number is equal to 8.5% of the other, the numbers are:

(1) 1411 and 1079
(2) 1410 and 1080
(3) 1441 and 1049
(4) 1214 and 1276

47. दो संख्याओं का योग 2490 है। यदि एक संख्या का 6.5% दूसरी संख्या के 8.5% के बराबर है, तो संख्याएं हैंः

(1) 1411 एवं 1079
(2) 1410 एवं 1080
(3) 1441 एवं 1049
(4) 1214 एवं 1276

48. A small aeroplane can travel at 320 km/hr in still air. The wind is blowing at a constant speed of 40 km/hr. The total time for a journey against the wind is 135 minutes. What will be time, in minutes for the return journey with the wind? (ignore take off and landing time for the aeroplane)

(1) 94.5 (2) 105
(3) 108.125 (4) 120

48. एक छोटा हवाईजहाज 320 किमी./घंटा से रूकी हवा में यात्रा करता है। हवा 40 किमी./घंटा की चाल से सतत् रूप से बह रही है। यात्रा का कुल समय हवा के विपरीत चलने पर 135 मिनट लगते हैं। लौटने में हवा के साथ कितना समय लगेगा (मिनट में)? (उड़ने और उतरने का समय छोड़कर)

(1) 94.5 (2) 105
(3) 108.125 (4) 120

49. Multitasking refers to:

(1) Having several programs in RAM at the same time
(2) The ability to run 2 or more programs concurrently
(3) Writing programs in multiple languages
(4) None of these

49. मल्टीटास्किंग संदर्भित करता हैः

(1) एक ही समय में रैम में कई प्रोग्रामों का होना
(2) 2 या ज्यादा प्रोग्रामों को साथ-साथ चलाने की साम्र्थ्यता
(3) कई भाषाओं में प्रोग्राम का लेखन
(4) इनमें से कोई नहीं

50. Point out the incorrect statement

To qualify for the membership of Rajya Sabha, one has to.

(1) Be a citizen of India
(2) Be at least 30 years of age
(3) Fulfils the qualifications of becoming a member of parliament
(4) Be a voter in any Lok Sabha constituency of India

50. असत्य कथन को पहचाने

राज्य सभा की सदस्यता प्राप्त करने के लिए निम्नलिखित का होना आवश्यक है।

(1) उसे भारत का नागरिक होना चाहिए
(2) 30 वर्ष की आयु कम से कम होनी चाहिए
(3) संसद सदस्य बनने के लिए सभी अर्हताओं को पूरा करना चाहिए
(4) भारत के किसी लोक सभा क्षेत्र से मतदाता होना चाहिए

www.sakshieducation.com

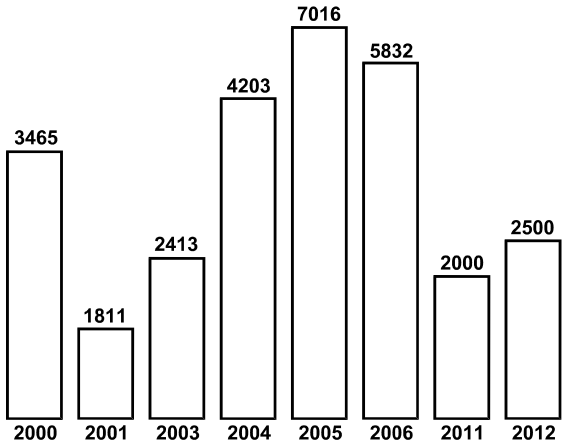

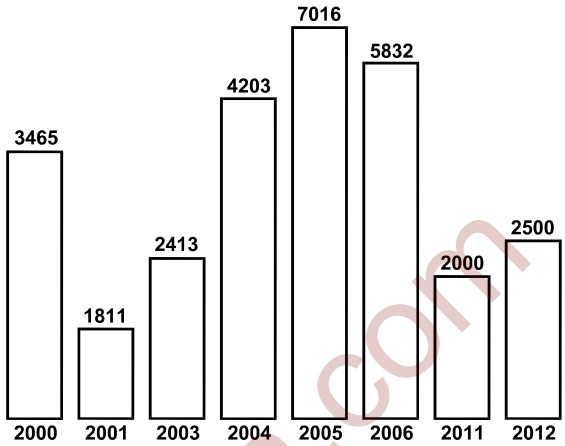

DIRECTIONS: (Question No. 51 to 55) These question are to be answered on the basis of bar chart given below giving the rice imports (in thousand tonnes) for the year 2000 to 2012.

निर्देशः (प्रश्न संख्या 51 से 55) निम्नलिखित प्रश्नों का उत्तर नीचे दिए गए बार चार्ट के आधार पर दिया जाना है जोकि चावल के आयात (हजार टन में) वर्ष 2000 से 2012 तक दे रहा है।

51. In which year did imports register highest increase over its preceding year?

(1) 2012 (2) 2005
(3) 2004 (4) 2003

52. The imports in 2006 were approximately how many times to that of 2001?

(1) 3.22 (2) 2.41
(3) 1.68 (4) 0.31

53. What is the ratio of the years which have above average imports to those which have below average imports?

(1) 3:8 (2) 8:3
(3) 3:5 (4) 5:3

54. The increase in imports in 2012 was what percent of imports in 2011?

(1) 80 (2) 5
(3) 125 (4) 25

55. The import in 2004 are approximately what percent of average imports for the given years?

(1) 65
(2) 85
(3) 190
(4) 115

56. Find the incorrect one:

(1) Hertz is used to measure frequency
(2) Kelvin is used to measure temperature
(3) Bel is used to measure atmospheric pressure
(4) Ohm is used to measure electrical resistance

57. RTGS in banking sector stands for:

(1) Real Time Gross Settlement
(2) Real Transactions Going Settlement
(3) Ready Transfer Gross Settlement
(4) Remittance Transfer Gross settlement

51. गत वर्ष के ऊपर किस वर्ष में आयात ने सर्वश्रेष्ठ वृद्धि दर्ज की?

(1) 2012 (2) 2005
(3) 2004 (4) 2003

52. वर्ष 2006 में आयात वर्ष 2001 के आयात के लगभग कितना गुना था?

(1) 3.22 (2) 2.41
(3) 1.68 (4) 0.31

53. औसत आयात से अधिक से औसत आयात से कम के वर्षों का अनुपात क्या है?

(1) 3:8 (2) 8:3
(3) 3:5 (4) 5:3

54. 2012 में आयात में वृद्धि 2011 के आयात का कितने प्रतिशत था?

(1) 80 (2) 5
(3) 125 (4) 25

55. 2004 में आयात दिए गए वर्षों के औसत आयात का कितने प्रतिशत था?

(1) 65
(2) 85
(3) 190
(4) 115

56. निम्नलिखित में असत्य को चुनें:

(1) हर्ज फ्रीक्वेंसी मापन की ईकाई है
(2) केल्विन तापक्रम मापन की ईकाई है
(3) बेल वातावरणीय दबाव मापन की ईकाई है
(4) ओह्म विद्युतीय प्रतिरोध मापन की ईकाई है

57. बैंकिंग क्षेत्र में RTGS का तात्पर्य है:

(1) Real Time Gross Settlement
(2) Real Transactions Going Settlement
(3) Ready Transfer Gross Settlement
(4) Remittance Transfer Gross settlement

www.sakshieducation.com

58. Country facing water crisis was helped by India recently:

(1) Myanmar
(2) Philippines
(3) Maldives
(4) Bangladesh

59. An RS-232 interface is:

(1) A parallel interface
(2) A serial interface
(3) Printer interface
(4) A modem interface

60. 8085 microprocessor has ..... registers to hold data:

(1) 8 bit
(2) 32 bit
(3) 16 bit
(4) None of these

61. A bag contains 19 red balls, 37 blue balls and 27 green balls. If a ball is picked up from this bag at random, what is the probability of picking a blue ball?

(1) 36/87 (2) 37/83
(3) 38/83 (4) None of these

62. Number of diagonals in a 30 sided convex polygon will be:

(1) 405 (2) 955
(3) 818 (4) 378

63. The value of $\sqrt{a\sqrt{a\sqrt{a.....\infty}}}$ is:

(1) 1 (2) a
(3) a^2 (4) ∞

DIRECTIONS: In an imaginary language, the digits 0, 1, 2, 3, 4, 5, 6, 7, 8 and 9 are substituted by a, b, c, d, e, f, g, h, i and j. And 10 is written as ba.

64. bee + fg – (ca × h/be) is equal to:

(1) bja (2) afb
(3) jfb (4) bfj

65. There are 600 Tennis players. 4% wear wrist band on one wrist. Of the remaining, 25% wear wrist bands on both hands. How many players don't wear a wrist band?

(1) 534 (2) 432
(3) 344 (4) 482

66. Buses start from a bus terminal with a speed of 20 km/hr at intervals of 10 minutes. What is the speed of a man coming from the opposite direction towards the bus terminal if he meets the buses at intervals of 8 minutes?

(1) 5 km/hr (2) 4 km/hr
(3) 6 km/hr (4) 7 km/hr

58. अभी हाल ही में जल संकट से जूझते किस राष्ट्र को भारत द्वारा सहायता की गईः

(1) म्यानमार
(2) फिलीपिन्स
(3) मालद्वीव
(4) बांग्लादेश

59. एक RS-232 इन्टरफेस होता हैः

(1) एक समानान्तर इन्टरफेस
(2) एक सिरियल इन्टरफेस
(3) एक प्रिन्टर इन्टरफेस
(4) एक मोडेम इन्टरफेस

60. 8085 सूक्ष्म संसाधित्र में आंकड़े रखने के लिए ..... पंजी होती हैः

(1) 8 बिट
(2) 32 बिट
(3) 16 बिट
(4) इनमें से कोई नहीं

61. एक थैले में 19 लाल गेंदें, 37 नीली गेंदें, 27 हरी गेंदें हैं। यदि इस थैल में से यादृच्छिक ढंग से एक गेंद निकाल ली जाती है, तो नीली गेंद निकलने की संभावना कितनी हैः

(1) 36/87 (2) 37/83
(3) 38/83 (4) इनमें से कोई नहीं

62. 30 भुजाओं वाले उत्तल पॉलीगन में विकर्णों की संख्या होगीः

(1) 405 (2) 955
(3) 818 (4) 378

63. $\sqrt{a\sqrt{a\sqrt{a.....\infty}}}$ का मान हैः

(1) 1 (2) a
(3) a^2 (4) ∞

निर्देशः एक काल्पनिक भाषा में अंक 0, 1, 2, 3, 4, 5, 6, 7, 8 एवं 9 को a, b, c, d, e, f, g, h, i एवं j के द्वारा प्रतिस्थापित किया जाता है। एवं 10 को ba की तरह लिखा जाता है।

64. bee + fg – (ca × h/be) किसके बराबर हैः

(1) bja (2) afb
(3) jfb (4) bfj

65. 600 टेनिस खिलाड़ी हैं। 4% एक कलाई पर बैन्ड पहनते हैं। शेष के 25% दोनों हाथों पर बैन्ड पहनते हैं। कितने खिलाड़ी कलाई पर बैन्ड नहीं पहनते?

(1) 534 (2) 432
(3) 344 (4) 482

66. बस टर्मिनल से 10 मिनट के अन्तराल पर 20 किमी./घंटे की चाल से बस चलती है। बस टर्मिनल के विपरीत दिशा से आते हुए एक व्यक्ति की चाल क्या होगी यदि वह बस को 8 मिनट के अन्तराल पर पाता है?

(1) 5 किमी./घंटा (2) 4 किमी./घंटा
(3) 6 किमी./घंटा (4) 7 किमी./घंटा

www.sakshieducation.com

67. In the number series 4, 10, 23, 50, 104, 216 and 439, the wrong number is:

(1) 10 (2) 23
(3) 104 (4) 50

68. India recently won gold in world Youth Under-16 Chess Olympiad against:

(1) Ukraine (2) Russia
(3) Turkey (4) Iran

69. Which soil is more suitable for crops like cashew nut?

(1) Red laterite soil (2) Black soil
(3) Alluvial soil (4) Arid soil

70. We can not see during a fog because of:

(1) Reflection of light (2) Internal reflection
(3) Scattering of light (4) None of these

71. The value of $\frac{1}{x^2}+\frac{1}{y^2}$ where $x = 2+\sqrt{3}$ and $y = 2-\sqrt{3}$ is:

(1) 12 (2) 16
(3) 14 (4) 10

72. In a certain code language 'PROPORTION' is written as 'PORPRONOIT'. How is 'CONVERSION' written in that code language?

(1) VNOCERONIS (2) VNCORENOIS
(3) VNOCRENOIS (4) VNOCREIONS

73. Recently which ministry has launched two schemes namely–venture capital fund for S.C. and Green business scheme:

(1) Ministry of Finance
(2) Ministry of Social Justice & Empowerment
(3) Ministry of Commerce & Industry
(4) Ministry of Minority affairs

74. India's first dedicated military satellite?

(1) GSAT–12
(2) GSAT–7
(3) GSAT–1
(4) GSAT–8

DIRECTIONS: Answer the following questions according to the instructions given.

A$B means A is not smaller than B
A#B means A is not greater than B
A@B means A is neither smaller nor equal to B
A*B means A is neither greater than nor smaller than B
A%B means A is neither greater than nor equal to B

75. STATEMENT:
M@J, J$T, T*N
CONCLUSION:

I. N#J II. T%M III. M@N

(1) Only I and II are true (2) Only I and III are true
(3) Only II is true (4) All are true

67. संख्या श्रेणी 4, 10, 23, 50, 104, 216 एवं 439 में गलत संख्या है:

(1) 10 (2) 23
(3) 104 (4) 50

68. भारत ने अभी हाल ही में विश्व यूथ अन्डर-16 शतरंज ओलिम्पियाड में स्वर्ण किस देश के विरूद्ध जीता:

(1) यूक्रेन (2) रूस
(3) टर्की (4) ईरान

69. काजू जैसी फसलों के लिए कौन-सी मृदा सबसे ज्यादा उपयुक्त है:

(1) लाल मखरली मृदा (2) काली मृदा
(3) जलोढ मृदा (4) अनुर्वर मृदा

70. हम धुंध के दौरान किस कारण नहीं देख सकते:

(1) प्रकाश का परावर्तन (2) आन्तरिक परावर्तन
(3) प्रकाश का बिखराव (4) इनमें से कोई नहीं

71. $\frac{1}{x^2}+\frac{1}{y^2}$ का मान जब कि $x = 2+\sqrt{3}$ एवं $y = 2-\sqrt{3}$ है:

(1) 12 (2) 16
(3) 14 (4) 10

72. एक निश्चित कोड 'PROPORTION' को 'PORPRONOIT' लिखा जाता है तो उसी कोड भाषा में 'CONVERSION' को कैसे लिखेंगे?

(1) VNOCERONIS (2) VNCORENOIS
(3) VNOCRENOIS (4) VNOCREIONS

73. हाल ही में किस मंत्रालय ने दो योजनाएं अनूसूचित जाति के लिये साहसिक पूँजी नीधि एवं हरित व्यापार योजना लागू की:

(1) वित्त मंत्रालय
(2) सामाजिक न्याय एवं सशक्तिकरण मंत्रालय
(3) वाणिज्य एवं उद्योग मंत्रालय
(4) अल्पसंख्यक मामलों का मंत्रालय

74. सेना को समर्पित भारत का पहला उपग्रह है?

(1) GSAT–12
(2) GSAT–7
(3) GSAT–1
(4) GSAT–8

निर्देश: दिये गए निर्देशों के अनुसार निम्न प्रश्न का उत्तर दें।

A$B का तात्पर्य है A, B से छोटा नहीं है
A#B का तात्पर्य है A, B से बड़ा नहीं है
A@B का तात्पर्य है A, न तो B से छोटा और न ही B के बराबर है
A*B का तात्पर्य है A, न तो B से बड़ा और न ही B से छोटा है
A%B का तात्पर्य है A, न तो B से बड़ा और न ही B के बराबर है

75. कथन:
M@J, J$T, T*N
निष्कर्ष:

I. N#J II. T%M III. M@N

(1) केवल I एवं II सत्य है (2) केवल I एवं III सत्य है
(3) केवल II सत्य है (4) सभी सत्य हैं

DIRECTIONS: (Question No. 76 to 78) Read the following information and answer the questions that follow.

In Common Wealth Games, six weightlifters were selected through a rigourous selection test. Their names are Atul, Bimal, Chintoo, Debu, Eshan and Fakir. Out of them Bimal, Chintoo and Eshan were from Rural Backround and the remaining from urban background. Atul, Bimal and Debu had completed their education in English medium and all remaining in Hindi Medium. Debu and fakir had specialisation in yoga and others had specialisation in swimming.

76. If Atul and Chintoo were also yoga specialists, what would have been the number of swimming specialist from rural background:

(1) 1 (2) 2
(3) 3 (4) None of these

77. Which of the following description is correct in respect of Atul and Bimal.
both of them are:

(1) From urban background studied in English medium
(2) From Rural Background studied in English medium
(3) Having Swimming specialisation studied in English medium
(4) English medium players but one of them is a yoga expert

78. Who among the following is a yoga specialist coming form urban background and studied in English medium:

(1) Fakir (2) Atul
(3) Chintoo (4) Debu

79. This river rises from Trimbak plateau of north Sahyadri:

(1) Cauvery
(2) Godavari
(3) Krishna
(4) Mahanadi

80. Who won the inaugural title of the star sports Pro Kabaddi league:

(1) U Mumba
(2) Jaipur Pink Panther
(3) Dabang Delhi
(4) Bengal Warriors

81. STATEMENT:

All boys are girls
No girl is a father

CONCLUSION:

I. All girls are boys

II. No boy is a father

(1) Only I is true
(2) Only II is true
(3) Only I and II are true
(4) None of them is true

निर्देशः (प्रश्न संख्या 76 से 78) निम्नलिखित सूचनाओं को पढ़ें एवं प्रश्नों के उत्तर दें।

कॉमन वेल्थ खेलों में छः भारत्तोलकों को कठिन चयन परीक्षण के माध्यम से चुना गया है। उनके नाम हैं अतुल, बिमल, चिन्टू, देबू, ईशान एवं फकीर। इनमें से बिमल, चिन्टू एवं ईशान ग्रामीण पृष्ठ भूमि से थे जबकि बाकी शहरी पृष्ठ भूमि से हैं। अतुल, बिमल एवं देबू ने अपनी शिक्षा अंग्रेजी माध्यम से की थी एवं बाकी सभी हिन्दी माध्यम से। देबू एवं फकीर योगा में विशेषज्ञता किये हुए थे जबकि दूसरे तैराकी में।

76. यदि अतुल एवं चिन्टू भी योगा विशेषज्ञ होते तो ग्रामीण पृष्ठ भूमि से तैराकी में विशेषज्ञता रखने वालो की संख्या कितनी होतीः

(1) 1
(2) 2
(3) 3
(4) इनमें से कोई नहीं

77. अतुल और बिमल के संदर्भ में कौन-सा विवरण सत्य हैः
दोनों हैं।

(1) अंग्रेजी माध्यम से पढ़े हुए शहरी पृष्ठ भूमि के
(2) अंग्रेजी माध्यम से पढ़े हुए ग्रामीण पृष्ठ भूमि के
(3) अंग्रेजी माध्यम में पढ़े हुए तैराकी विशेषज्ञ
(4) अंग्रेजी माध्यम के खिलाड़ी लेकिन उनमें से एक योगा विशेषज्ञ

78. निम्नलिखित में से कौन-सा योगा विशेषज्ञ जो शहरी पृष्ठ भूमि से है एवं अंग्रेजी माध्यम से पढ़ाई किया हुआ हैः

(1) फकीर (2) अतुल
(3) चिन्टू (4) देबू

79. उत्तरी स्याहाद्री के त्रिम्बक प्लेटू से निकलने वाली नदी हैः

(1) कावेरी
(2) गोदावरी
(3) कृष्णा
(4) महानदी

80. स्टार स्पोर्ट्स प्रो कबड्डी लीग का शुभारम्भ पदक विजेता कौन बनाः

(1) यू मुम्बा
(2) जयपुर पिंक पैन्थर
(3) दबंग दिल्ली
(4) बंगाल वॉरियर्स

81. कथनः
सभी लड़के लड़कियाँ है।
कोई भी लड़की पिता नहीं है

निष्कर्षः

I. सभी लड़कियाँ लड़के हैं

ii. कोई भी लड़का पिता नहीं है

(1) केवल I सत्य है
(2) केवल II सत्य है
(3) केवल I एवं II सत्य है
(4) इनमें से कोई भी सत्य नहीं है

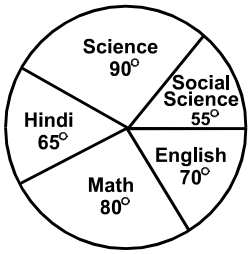

DIRECTIONS: The following graph gives the marks scored by a student in different subjects – English, Hindi, Mathematics, Science and Social Science in an examination. Assuming that the total marks obtained for the examination are 540, answer the question given below.

82. The difference of marks between Social Science and Mathematics as the same as between:

(1) English and Science
(2) Science and Hindi
(3) Hindi and English
(4) None of these

83. Hajo is an ancient pilgrimage center for three religions. Which one religion is not included in this:

(1) Hindu
(2) Buddhists
(3) Jains
(4) Muslims

DIRECTIONS: In a certain code language–

i. 'Cod dex nom' stands for 'banana is sweet'
ii. 'Zip dex nux' stands for 'apple is good'
iii. 'Cod nux elp' stands for 'banana and apple' and
iv. 'pa reb nom' stands for 'oranges are sweet'.

84. Which word in that language stands for 'apple'.

(1) Elp
(2) Nux
(3) Zip
(4) None of these

85. To which ocean the Panama Canal joins the Atlantic Ocean?

(1) Pacific Ocean
(2) Indian Ocean
(3) Arctic Ocean
(4) Caspian Sea

86. Match List–I with List–II

List–I	**List–II**
1. Jawahar Lal Nehru Port	A. Tamilnadu
2. Paradip Port	B. Maharastra
3. Kandla Port	C. Odisha
4. Ennore Port	D. Gujarat

(1) 1-D, 2-A, 3-B, 4-C
(2) 1-B, 2-C, 3-D, 4-A
(3) 1-D, 2-C, 3-B, 4-A
(4) 1-B, 2-A, 3-D, 4-C

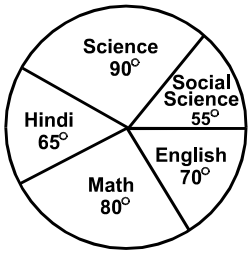

निर्देशः एक विद्यार्थी द्वारा विभिन्न विषयों-अंग्रेजी, हिन्दी, गणित, विज्ञान एवं सामाजिक विज्ञान में अर्जित अंक को निम्नलिखित ग्राफ द्वारा दर्शाया गया है। यह मानते हुए कि परीक्षा में कुल अर्जित अंकों की संख्या 540 है तो निम्नलिखित प्रश्न का उत्तर दें।

82. सामाजिक विज्ञान एवं गणित के मध्य अंकों में अन्तर उतना ही है जितना निम्न के मध्यः

(1) अंग्रेजी एवं विज्ञान
(2) विज्ञान एवं हिन्दी
(3) हिन्दी एवं अंग्रेजी
(4) इनमें से कोई नहीं

83. हाज़ो तीन धर्मों का एक प्राचीन तीर्थ-स्थल केन्द्र है। कौन-सा धर्म इसमें शामिल नहीं हैः

(1) हिन्दू
(2) बौद्धिस्ट
(3) जैन
(4) मुस्लिम

निर्देशः एक निश्चित कोड भाषा में-

i. 'Cod dex nom' का तात्पर्य है 'banana is sweet'
ii. 'Zip dex nux' का तात्पर्य है 'apple is good'
iii. 'Cod nux elp' का तात्पर्य है 'banana and apple' एवं
iv. 'pa reb nom' का तात्पर्य है 'oranges are sweet'

84. उस भाषा में कौन-सा शब्द 'apple' के लिये प्रयुक्त किया गया हैः

(1) Elp
(2) Nux
(3) Zip
(4) इनमें से कोई नहीं

85. किस महासागर में पनामा नहर अटलान्टिक महासागर से मिलती है?

(1) प्रशान्त महासागर
(2) हिन्द महासागर
(3) आर्कटिक महासागर
(4) केसपियन महासागर

86. सूची-I को सूची-II से सुमेलित करेंः

सूची-I	**सूची-II**
1. जवाहर लाल नेहरू पोर्ट	A. तमिलनाडू
2. पारादीप पोर्ट	B. महाराष्ट्र
3. कान्दला पोर्ट	C. आडिशा
4. एन्नोर पोर्ट	D. गुजरात

(1) 1-D, 2-A, 3-B, 4-C
(2) 1-B, 2-C, 3-D, 4-A
(3) 1-D, 2-C, 3-B, 4-A
(4) 1-B, 2-A, 3-D, 4-C

www.sakshieducation.com

87. Anusuya, who gave sermons to Sita, the wife of Lord Rama, during their banishment to forest (vanvasa), was the wife of sage:

(1) Atri (2) Angiras
(3) Marichi (4) Kratu

88. If the radius of a right circular cylinder is decreased by 50% and its height is increased by 60%, its volume will be decreased by:

(1) 30% (2) 40%
(3) 60% (4) 70%

89. The perimeter of a rhombus is 40 cm and the measure of an angle is 60°, then the area of it is–

(1) $100\sqrt{3}$ cm^2 (2) $75\sqrt{3}$ cm^2
(3) $180\sqrt{3}$ cm^2 (4) $50\sqrt{3}$ cm^2

90. If 'yellow' is called white, 'white' is called pink, 'pink' is called red, 'red' is called black, 'black' is called green, 'green' is called orange, then what is the colour of coal?

(1) Red (2) Orange
(3) Green (4) Black

91. This is a ground penetrating radar and will provide centimeter scale resolution of the geologic structure of the subsurface. This is among the seven selected payloads that will be sent to Mars 2020 rover mission:

(1) MEDA (2) RIMFAX
(3) SHERLOC (4) MOXIE

92. To mark 800th anniversary of Magna Carta (1215), four surviving copies of the world most important documents of parliamentary democracy were recently brought together as a part of celebrations in:

(1) Washington
(2) Delhi
(3) London
(4) Kathmandu

93. The fourteenth Finance Commission recommended ..... of the net proceeds of the union tax revenues to be transferred to the states:

(1) 32% (2) 35%
(3) 42% (4) 45%

94. Who won Hockey India League–3 ?

(1) Delhi Waveriders
(2) UP Wizards
(3) Punjab Warriors
(4) Ranchi Rays

95. For 1 MB memory the number of address lines required:

(1) 11
(2) 16
(3) 22
(4) None of these

87. अनुसूया जिसने भगवान श्री राम की पत्नी सीता को जंगल में वनवास के दौरान उपदेश दिया, वह किस मुनि की पत्नी थीः

(1) अत्रि (2) अंगिरस
(3) मारिची (4) क्रतु

88. यदि एक समकोणीय वृत्तीय बेलनाकार की त्रिज्या 50 प्रतिशत कम कर दी जाती है और इसकी ऊँचाई में 60 प्रतिशत की वृद्धि कर दी जाती है, तो इसके आयतन में कितने प्रतिशत की कमी होगीः

(1) 30% (2) 40%
(3) 60% (4) 70%

89. एक समचतुर्भुज का परिमाप 40 cm है और इसका एक कोण 60° है तो इसका क्षेत्रफल होगा

(1) $100\sqrt{3}$ cm^2 (2) $75\sqrt{3}$ cm^2
(3) $180\sqrt{3}$ cm^2 (4) $50\sqrt{3}$ cm^2

90. यदि 'पीले' को सफेद कहते हैं, 'सफेद' को गुलाबी, 'गुलाबी' को लाल, 'लाल' को काला, 'काला' को हरा, 'हरा' को नारंगी कहते हैं, तो कोयला का रंग क्या है?

(1) लाल (2) नारंगी
(3) हरा (4) काला

91. यह एक भू-भेदी रडार है एवं यह उप-पृष्ठीय की भौगोलिक संरचना का सेंटीमीटर स्केल रिजोलूशन प्रदान करेगा। यह सात चयनित पेलोड्स में से एक है जो मंगल 2020 रोवर मिशन पर भेजा जायेगाः

(1) MEDA (2) RIMFAX
(3) SHERLOC (4) MOXIE

92. मैग्ना कार्टा (1215) की 800वीं वर्षगाँठ को मनाने के लिये संसदीय प्रजातंत्र के इतिहास में विश्व के सबसे महत्वपूर्ण चार जीवित प्रलेखों को एक साथ लाना अभी हाल में उत्सव का एक हिस्सा बना। यह कहाँ मनाया गयाः

(1) वाशिंगटन
(2) दिल्ली
(3) लंदन
(4) काठमान्डू

93. चौदहवें वित्त आयोग ने भारतीय संघ के कर आय की शुद्ध आगत (प्राप्तियों) का ..... राज्यों को हस्तांतरित करने की अनुशंसा कीः

(1) 32% (2) 35%
(3) 42% (4) 45%

94. भारतीय हॉकी लीग-3 कौन जीता?

(1) दिल्ली वेवराईडर्स
(2) यू.पी. विज़ार्ड
(3) पंजाब वारिरोर्स
(4) राँची रेज

95. 1 MB स्मृति के लिए वांछित पता लाइनों की संख्याः

(1) 11
(2) 16
(3) 22
(4) इनमें से कोई नहीं

GENERAL ENGLISH

DIRECTIONS: (Question Nos. 96 to 100) Read the following passage. The questions following it are based on its content. Select the best answer to each question, based on the content of the passage.

What is it that people today fail to understand about what is happening to them? What is happening is that they are using up their planet at a fearsome rate and may soon pass the point where their total habitat can sustain human life. Man's world is slipping away from him. His habits, his thoughts, his actions run counter to the essentials of his existence. He has created national governments for the purpose of giving him maximum protection, but he has no way of protecting himself against the governments. In the act of contending with one another, the governments have become instruments of race suicide and world holocaust.

Most of what man does is irrelevant to his main problems; his ingenuity has been applied to everything except the need to make his planet safe for human habitation. He has cut into his natural environment with large slashes. His sources of food are being sealed over by the tar and cement of his cities and highways. Next to destructive force, he produces nothing in greater volume than his garbage. He has made his sky an open sewer and his rivers and lakes a poisonous brew. He has pumped his foul wastes into the seas and has stared balefully at billions of floating dead fish.

Instead of fortifying his plants against insects with rich loam and compost, he has attacked them indiscriminately with chemicals, violating the chain of life and killing off the birds that are far more essential to his own spirit than many of his commodities. By going against nature, he has warred against beauty of line, movement, and sound. He has been mucking up his own planet, but has the arrogance to go searching for life elsewhere in the universe.

What has been happening to people that they don't understand is that they have made a geographical entity out of their world without a philosophy for ennobling it, a plan for conserving it, or an organization for sustaining it. Men crave to do good, to act reasonably and think decently. But goodness and decency and wisdom must have a world purpose in our time if life and thought are to have any meaning at all.

96. The author would strongly oppose:

(1) A flight to Mars to search for life
(2) A stronger United Nations
(3) Pollution control
(4) Organic farming

97. The passage condemns man for:

(1) Discovery of penicillin
(2) Laying railway tracks
(3) Man's ingenuity
(4) Mucking up his own planet

98. The tone of the passage can best be said to be:

(1) Concealed humour
(2) Alarming concern
(3) Unbridled anger
(4) A sense of joy

99. The author's view on man's thoughts, habits and actions are that:

(1) They contribute to financial success
(2) Run counter to the theory of relativity
(3) Go against the basics of his existence
(4) They assist in the process of evolution

100. The passage brings out that man's craving for doing good, acting reasonably and thinking decently is not enough unless these qualities:

(1) Are implemented quickly
(2) Have a goal for entire world
(3) Build friendship between humans
(4) Help in avoiding conflict

DIRECTIONS: (Question 101 & 102) In the following questions, pick the choice whose meaning is opposite to the word shown in capitals for each question:-

101. HOI POLLOI:

(1) Cannibalism
(2) Tyranny
(3) The past
(4) Aristocracy

102. INCREDULOUS:

(1) Tolerable
(2) Creditable
(3) Gullible
(4) Vicious

www.sakshieducation.com

DIRECTIONS: (Question 103 & 104) In the following questions, the descriptive sentence is aptly described by just one word. Select the choice which give the meaning most appropriately:

103. A person who creates disorder in a state:

(1) Rebel
(2) Militant
(3) Anarchist
(4) Fifth columnist

104. One who talks in his sleep:

(1) Somniloquist
(2) Somnivocalist
(3) Somnambulist
(4) Somnalesist

DIRECTIONS: Which of phrases given below in each sentence should replace the phrase in Underlined to make the sentence grammatically correct?

105. He is too important for tolerating any delay:

(1) to tolerate
(2) to tolerating
(3) at tolerating
(4) with tolerating

DIRECTIONS: Choose the correct word which can be substituted for the given word/sentence.

106. Extreme old age when a man behaves like a fool:

(1) Imbecility
(2) Senility
(3) Dotage
(4) Superannuation

107. In the following question, which of the following paired conjunctions would you use to combine the two sentence into one sentence.

She will have to study hard. She will have to concentrate to do well on the exam.

(1) both...and
(2) not only...but also
(3) either...or
(4) neither...nor

DIRECTIONS: Arrange the following sentences/phrases in a coherent sequence and select the corresponding choice from (1), (2), (3) and (4).

108. Jumbled sentences/phrases:

M and took him to hospital
N His friend came and
O He cried for help
P Killed the snake
Q A snake bit the gardener

(1) QPONM
(2) ONQPM
(3) QONPM
(4) NMOQP

109. Read the following sentences. In the following sentences, in which sentence adverbs modify the whole sentence rather than any particular word:

(1) Rekha runs quickly.
(2) Unfortunately no one was present there.
(3) This is a very sweet mango.
(4) Rekha reads quite clearly.

110. Fill in the gap with suitable preposition:

Ram died __ fatigue.

(1) of
(2) from
(3) for
(4) in

DIRESTIONS: (Question No. 111 to 112) Against each key word are given four suggested meanings. Choose the word or phrase which is most nearly the same to the keyword.

111. BOURGEOIS:

(1) Aristocratic
(2) Animated
(3) Lively
(4) Ordinary

112. JOCUND:

(1) Filmsy
(2) Cheerful
(3) Cruel
(4) Laughable

113. The correct passive voice of the following sentence is:

Will anyone believe your story?

(1) Will your story be believed by anyone?
(2) Will you be believed for story by anyone?
(3) Will your story to be believed by anyone?
(4) Will your story having been believed by anyone?

114. Identify the incorrect sentence:

(1) The patient had died before the doctor arrived.
(2) He behaves as if he was a king.
(3) Read regularly lest you should fail.
(4) Bread and butter makes a good breakfast.

115. Identify the incorrect plural:

(1) Swine
(2) Sheep
(3) Species
(4) Aircrafts

116. Fill in the blank using the correct tense:

I ..... at five o'clock and ..... for two hours. After taking a bath, I ..... breakfast. Then, I ..... to school on my bike.

(1) Got up, studied, took, went
(2) Get up, will study, take, went
(3) Get up, study, will take, go
(4) Got up, will study, will take, will go

117. Given below are the words with different spellings. Select the one which you consider to be correctly spelled:

(1) Paraphernalia
(2) Paraphrenalia
(3) Parapherenalia
(4) Paraphrennalia

118. Change the following direct speech into correct reported speech and mark your options from among choices.

Ram said, "The teacher left an hour ago"

(1) Ram said that the teacher had left an hour ago
(2) Ram said that the teacher left an hour ago
(3) Ram said that the teacher had left an hour before
(4) Ram said that the teacher had left an hour ahead

119. Fill in the gap correctly.

India won by an ____ and three ____.

(1) Innings, run
(2) Innings, runs
(3) Inning, run
(4) Inning, runs

DIRECTIONS: Choose the appropriate preposition to fill in the blank.

120. Our plane stopped ..... Mumbai airport on the way to Italy.

(1) in
(2) over
(3) on
(4) at

www.sakshieducation.com

इस पुस्तिका पर कुछ भी लिखने से पहले निम्नलिखित निर्देश ध्यानपूर्वक पढ़ें

महत्वपूर्णः- निम्नलिखित निर्देश ध्यानपूर्वक पढ़ें। अपने प्रश्नों के उत्तर प्रश्न-पुस्तिका में न लगाएं अन्यथा चयन प्रक्रिया से आपकी पात्रता वंचित कर दी जायेगी।

1.	अपना उत्तर लिखना प्रारम्भ करने से पहले अपनी प्रश्न पुस्तिका की भली-भाँति जाँच कर लें, देख लें कि इसमें **120** प्रश्न हैं। प्रत्येक प्रश्न पुस्तिका की सिरीज भिन्न होगी (प्रश्न-पुस्तिका संख्या एवं प्रश्न-पुस्तिका सिरीज का संयोजन)। आपको OMR उत्तर पत्रिका पर सही प्रश्न-पुस्तिका सिरीज एवं प्रश्न-पुस्तिका संख्या लिखना है। **पुनः यह भी परख लें कि इसमें प्रिंटिंग संबंधी अथवा अन्य किस्म की कोई कमी नहीं है।** यदि किसी प्रकार की कोई कमी हो तो पर्यवेक्षक को सूचित करें और **प्रश्न-पुस्तिका बदलकर एक नयी पुस्तिका एवं एक नयी OMR लें।** इस संदर्भ में किसी भी प्रकार की कोई शिकायत पर बाद में कोई विचार नहीं किया जाएगा। **महत्वपूर्ण नोटः** ओ.एम.आर. उत्तर पत्रिका अभ्यर्थी के **प्रश्न-पुस्तिका सिरीज एवं प्रश्न-पुस्तिका संख्या के संयोजन** से मूल्यांकित की जायेगी। अतः आपको ओ.एम.आर. उत्तर पत्रिका पर सही प्रश्न-पुस्तिका सिरीज एवं प्रश्न-पुस्तिका संख्या लिखनी चाहिए। इनमें से किसी एक में भी गलती होने पर आपकी ओ.एम.आर. उत्तर पत्रिका निरस्त हो सकती है। ओ.एम.आर. उत्तर पत्रिका में प्रश्न-पुस्तिका संख्या एवं प्रश्न-पुस्तिका सिरीज नहीं भरने पर अभ्यर्थी के उत्तर पत्रिका का मूल्यांकन नहीं किया जायेगा जिसकी जिम्मेदारी स्वतः अभ्यर्थी की होगी।
2.	प्रश्न पत्र द्विभाषीय (हिन्दी एवं अंग्रेजी) में है। हिन्दी संस्करण में किसी भी भिन्नता होने पर मूल्यांकन के लिए अंग्रेजी संस्करण को अन्तिम माना जायेगा।
3.	**सुनिश्चित करें कि आपके प्रवेश-पत्र एवं ओ.एम.आर शीट को आपके द्वारा एवं कक्ष निरीक्षक के द्वारा हस्ताक्षर किया गया है। यदि हस्ताक्षर नहीं किया/करवाया गया है तो पात्रता निरस्त हो जायेगी।**
4.	सभी बहु-विकल्प प्रश्नों के 1 अंक हैं। अनुत्तरित प्रश्नों के लिए न तो कोई अंक दिया जाएगा और न ही काटा जाएगा। प्रत्येक उत्तर के लिए केवल एक ओवल को काला करें। यदि आप एक से ज्यादा ओवल काला करते हैं या एक से ज्यादा ओवल पर कोई स्ट्रे मार्क्स मिलता है, ऐसे ओवल के लिए कोई अंक नहीं मिलेगा।
5.	यह एक वस्तुपरक किस्म की परीक्षा है जिसमें प्रत्येक प्रश्न के नीचे क्रमांक **(1)** से **(4)** तक चार प्रस्तावित उत्तर दिये हैं। आपके विचार में जो भी उत्तर सही/सर्वश्रेष्ठ है उसको ओ.एम.आर. उत्तर पत्र में दिये निर्देश के अनुसार चिन्हित कीजिए। **अपने उत्तर प्रश्न पुस्तिका में न लगाए।**
6.	ओ.एम.आर. उत्तर पत्रिका पर सभी कार्यों के लिए **नीले/काले बॉल प्वाईंट पेन** से लिखें। ओ.एम.आर उत्तर पत्रिका पर ओवल को पूर्ण रूप से **केवल नीले/काले बॉल प्वाईंट पेन से भरें। एक बार दिए गए उत्तर को बदला नहीं जा सकता। उत्तर की कटिंग एवं ओवरराईटिंग की अनुमति नहीं है।**
7.	केल्कुलेटर, स्लाइडरूल, मोबाईल, केल्कुलेटर घड़ियाँ या इस प्रकार की कोई भी युक्ति एवं किसी भी अध्ययन/संदर्भ सामग्री आदि का प्रयोग परीक्षा कक्ष में वर्जित है एवं दन्डनीय अपराध है।
8.	रफ़ कार्य पुस्तिका में किसी भी खाली स्थान में किया जाना चाहिए, ओ.एम.आर. उत्तर पत्रिका पर कोई भी रफ़ कार्य न करें। किसी अन्य काग़ज पर इसे करने की अनुमति नहीं है।
9.	परीक्षा की समाप्ति के पश्चात् अपनी उत्तर-पत्रिका (OMR) पर्यवेक्षक को सौंप दें। ओ.एम.आर. (OMR) उत्तर-पत्रिका को परीक्षा कक्ष से बाहर ले जाना वर्जित है **ऐसा करना दन्डनीय अपराध है। परीक्षार्थी परीक्षा के उपरान्त अपना प्रश्न-पत्र ले जा सकता है।**

www.sakshieducation.com